Математика

15.04

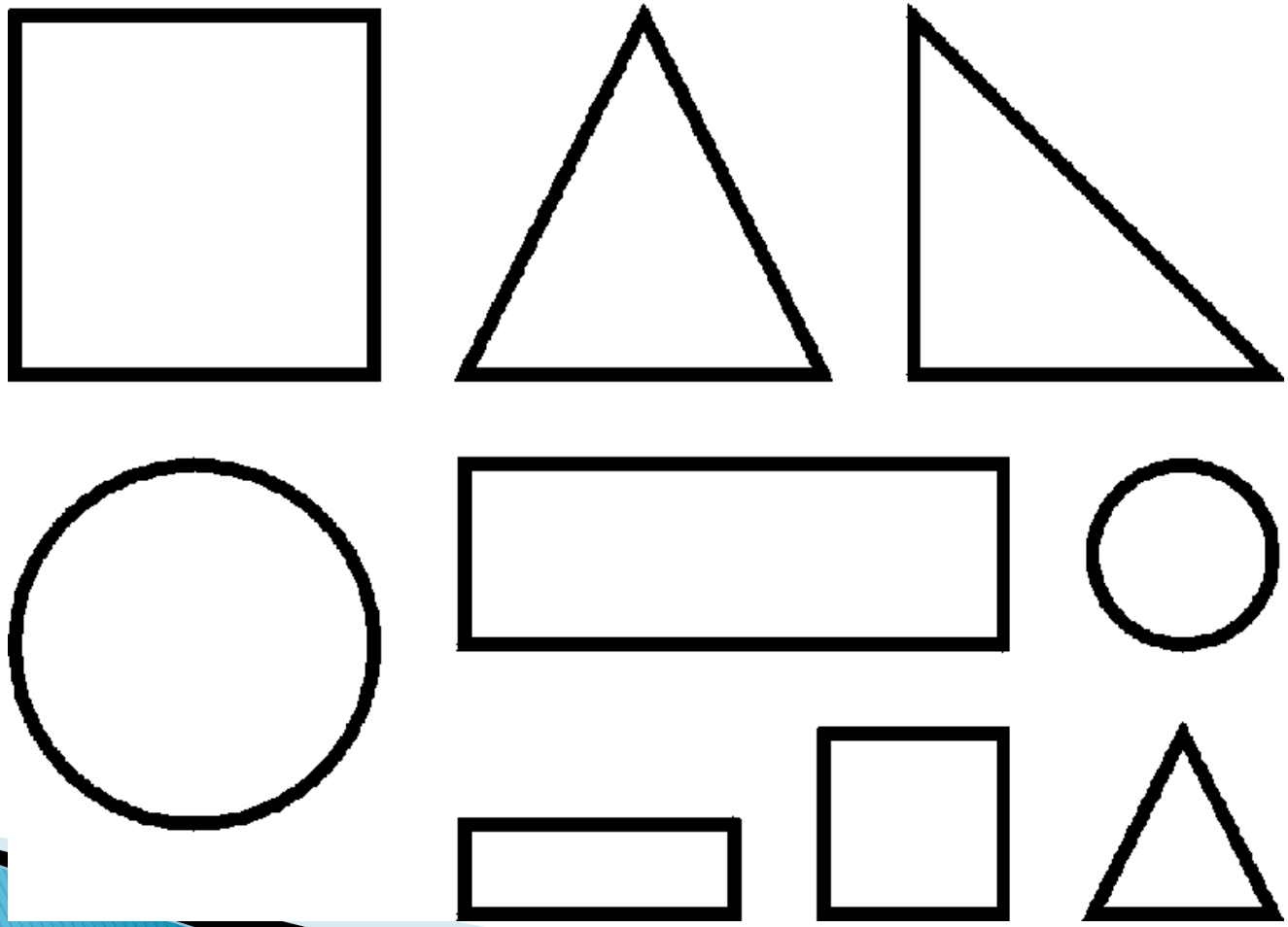

Какие геометрические фигуры изображены на рисунке. На какие три группы их можно разделить. Какие геометрические фигуры необходимы для дома. Нарисуй его.

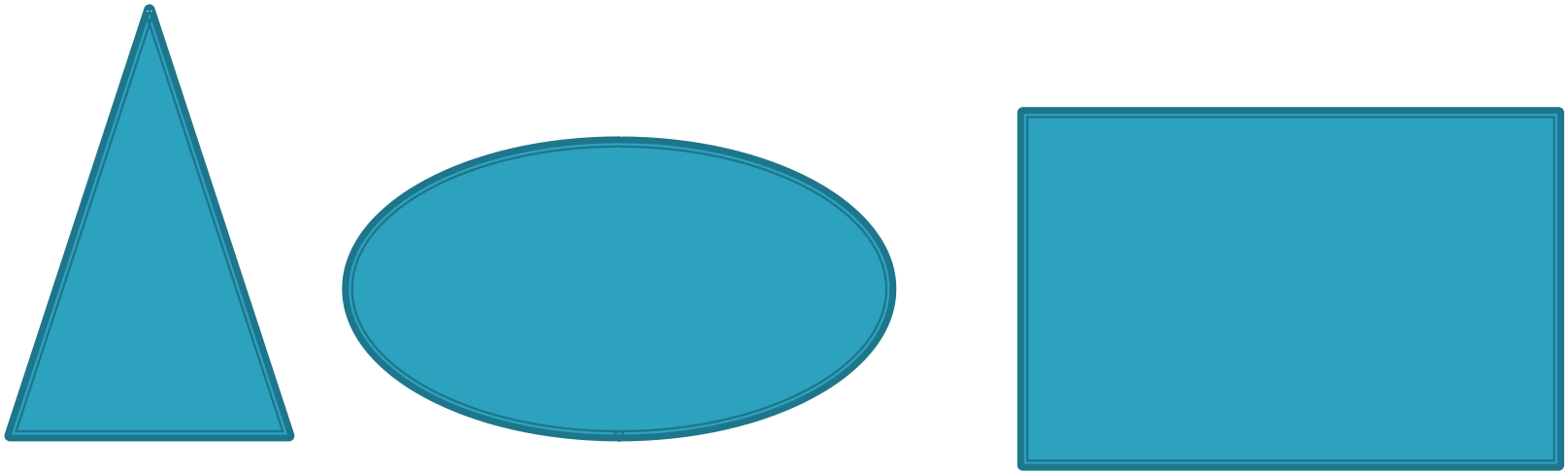

Овал положите слева от прямоугольника, но справа от треугольника. Проверь себя по образцу.

Из 10 счетных палочек составь 3 одинаковых квадрата. Сверь их с образцами. Каким способом ты воспользовался?

Первый способ

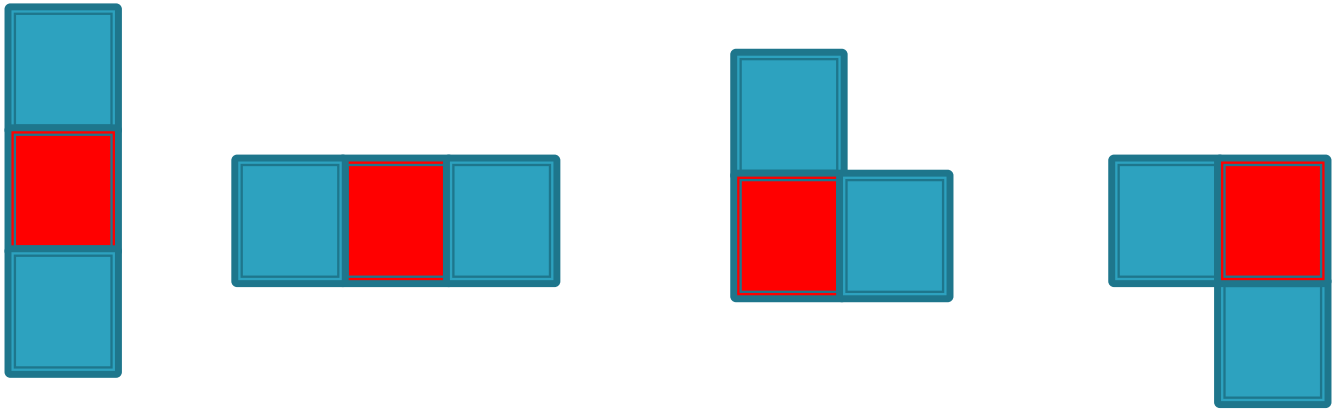

Второй способ

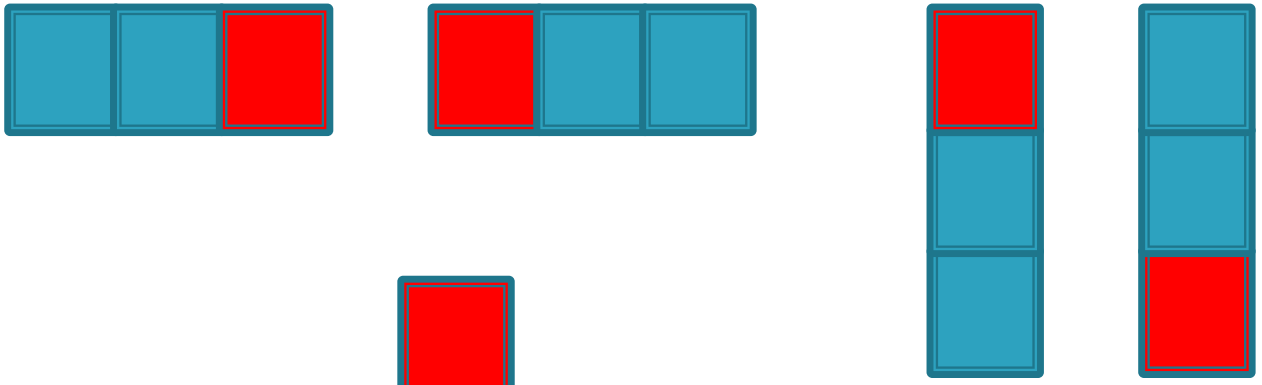

Третий способ

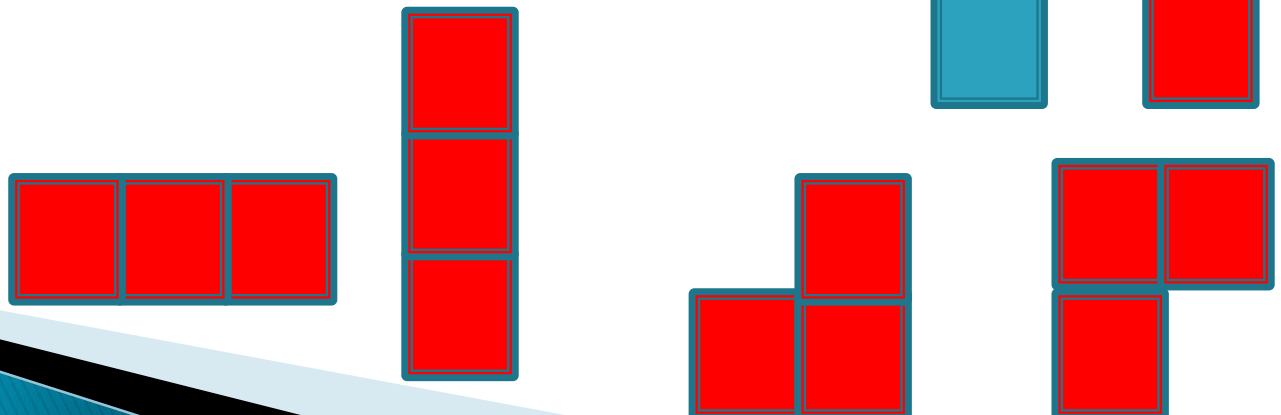

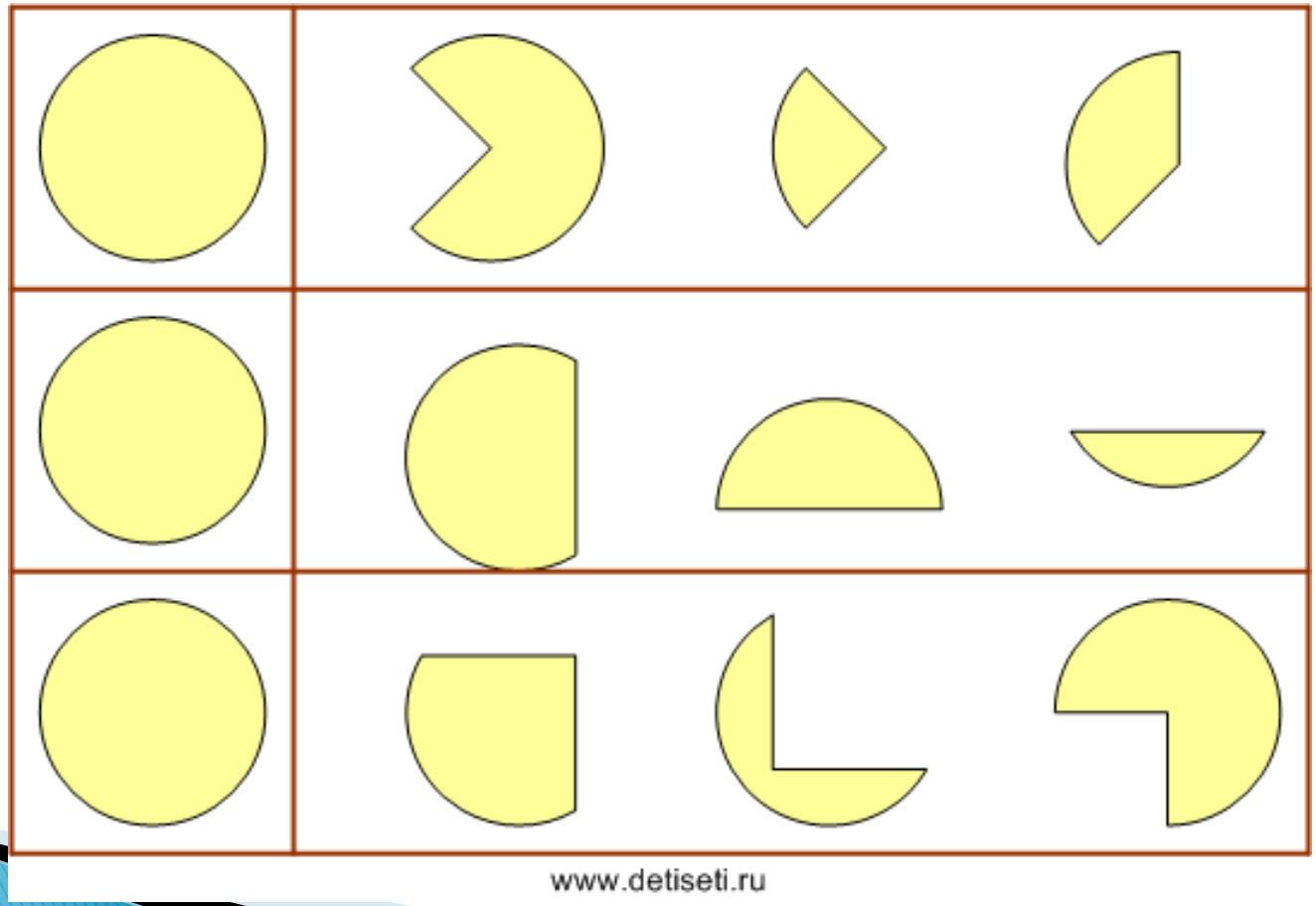

На каждой полоске отметь крестиком (покажи пальцем) две части, из которых можно составить круг